Nom de l'élève : _____ Groupe :_____

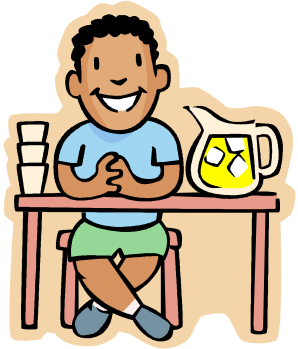

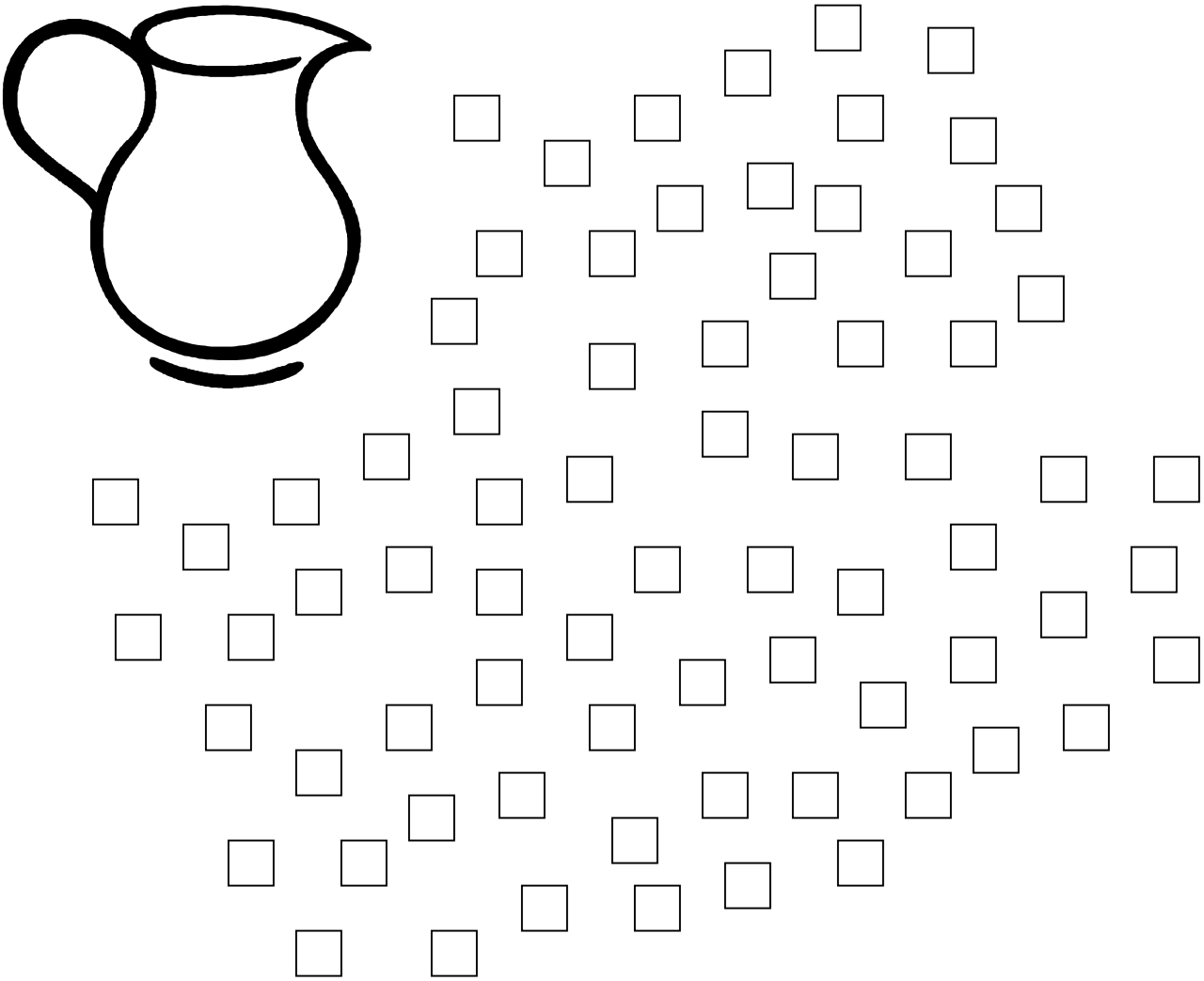

Ton pichet de limonade contient 72 verres étalons. Choisis un verre avec lequel tu as travaillé. Combien de fois peux-tu remplir ce verre avec ton pichet?

J'ai choisi le verre _____ et je peux le remplir _____fois avec mon pichet.

La limonade dans ton pichet a coûté 60 sous. Tu veux vendre chaque verre 5 sous.

1. Combien dois-tu vendre de verres pour ne pas perdre d'argent?_____

2.

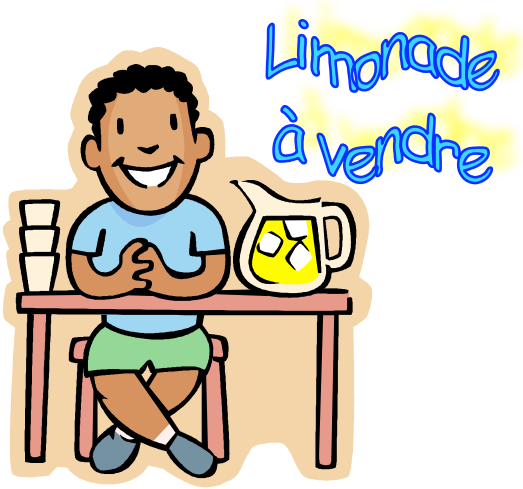

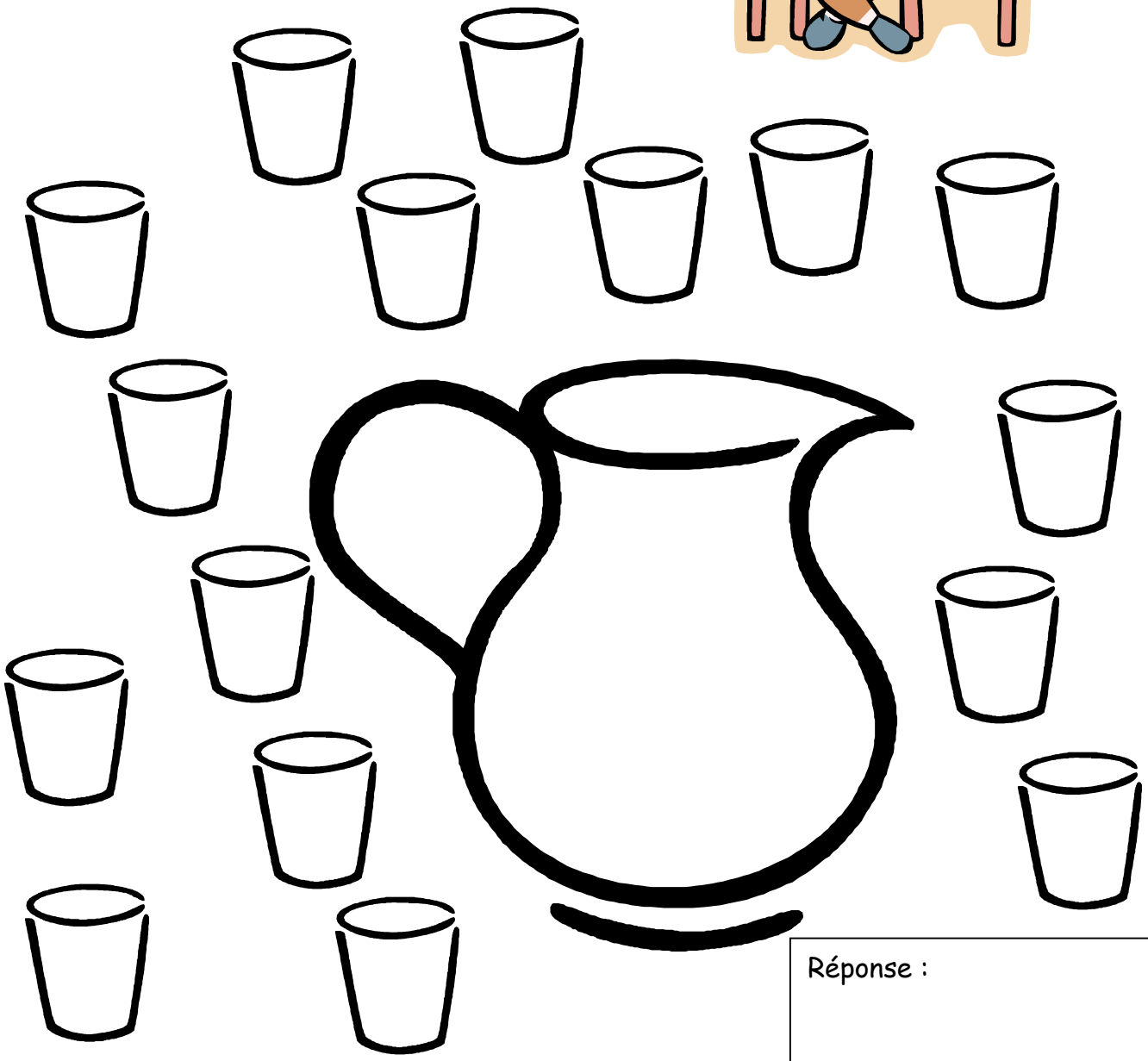

Lequel des trois verres te permettra de gagner le plus de sous?_____

Réponse :